ΜΑΘΗΜΑ ΠΕΜΠΤΗ 16 ΝΟΕΜΒΡΙΟΥ 2023

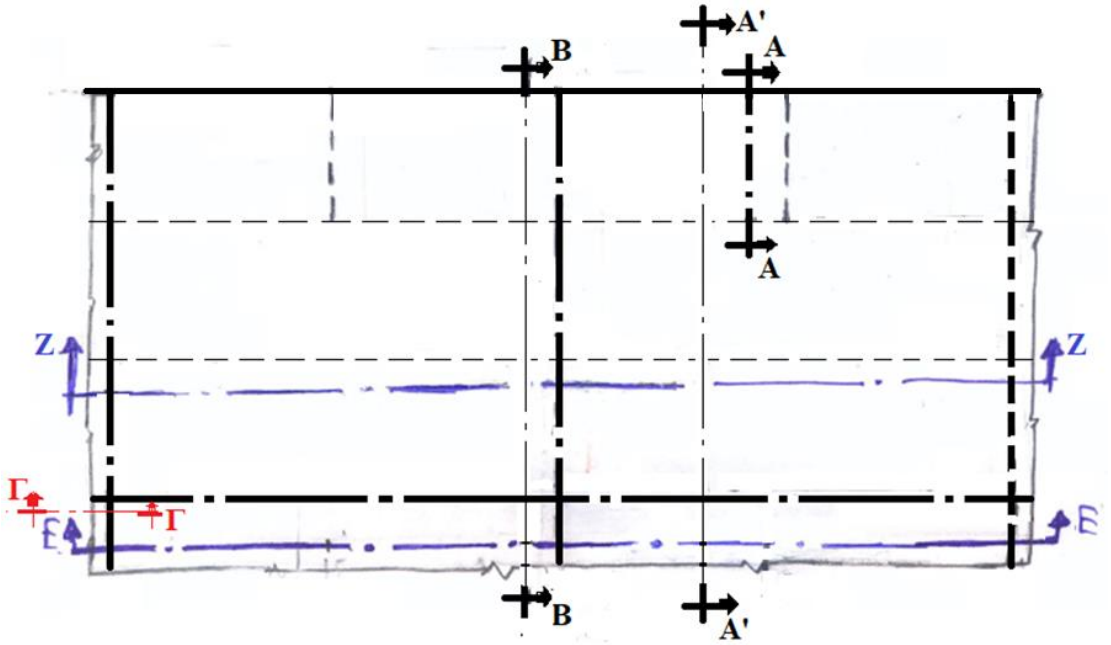

Σχεδιάστε με μολύβι (χωρίς χάρακα) σε λευκές σελίδες Α4 τις παρακάτω τομές :

(Α - Α), (Α’ - Α’), (Β - Β), (Γ - Γ), (Γ’ - Γ’), (Δ - Δ), (Δ’ – Δ’), (Ε - Ε), (Ζ - Ζ)

ΤΟΜΗ Α-Α	ΤΟΜΗ Α’ – Α’ (σε όλο το ύψος) (στον απλό νομέα)
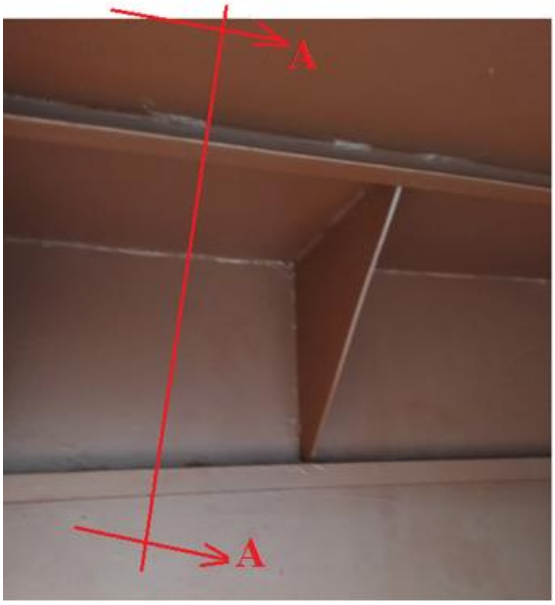	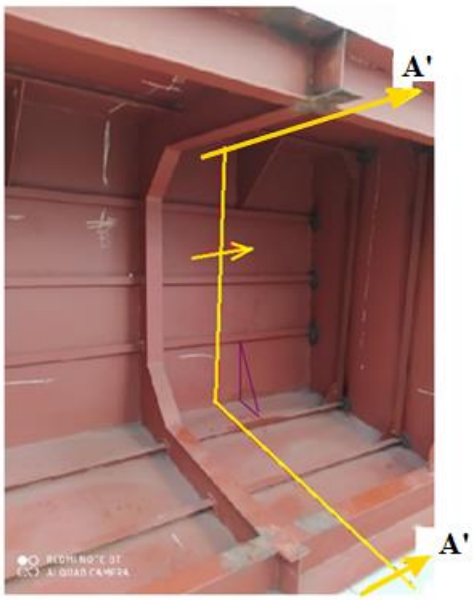

ΤΟΜΗ Β – Β (σε όλο το ύψος, στον ενισχυμένο νομέα)

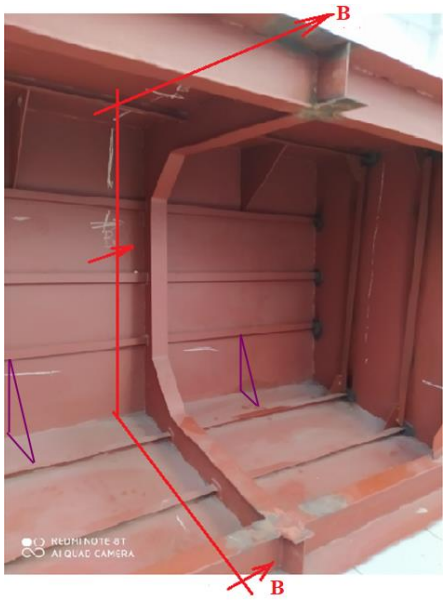

ΤΟΜΗ Γ – Γ	ΤΟΜΗ Γ’ – Γ’
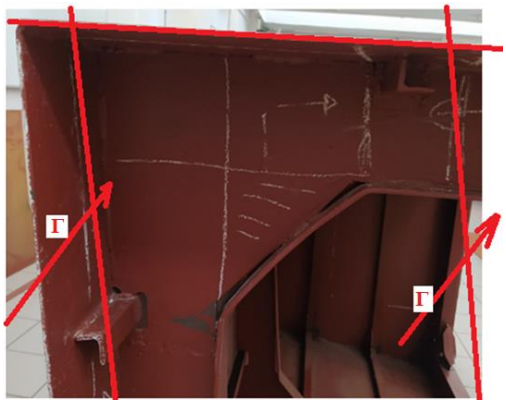	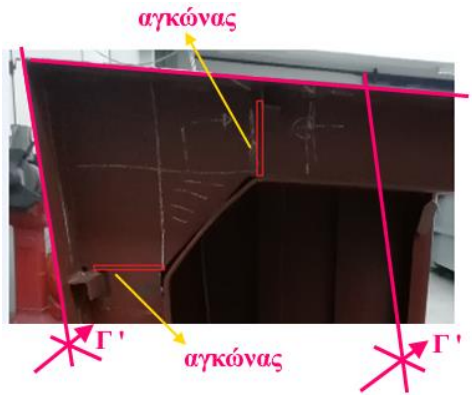

ΤΟΜΗ Δ – Δ	ΤΟΜΗ Δ ‘ – Δ ‘
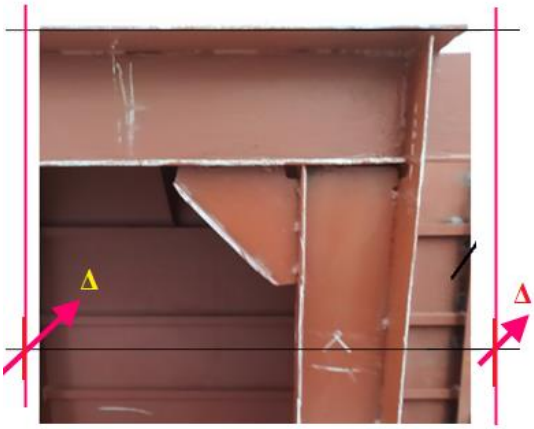	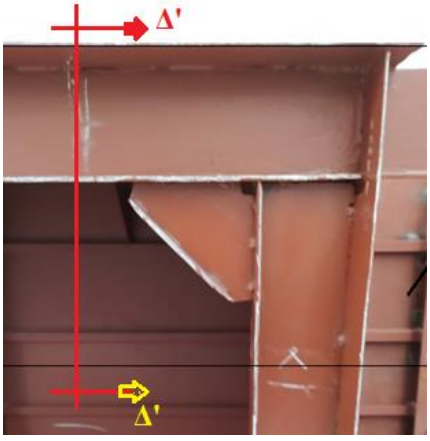